ÉCRIS LE NOMBRE QUI CORRESPOND À LA QUANTITÉ DE HÉRISSONS

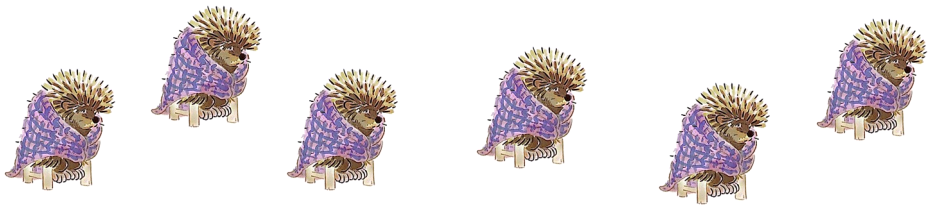	_ _ _ _ _ _
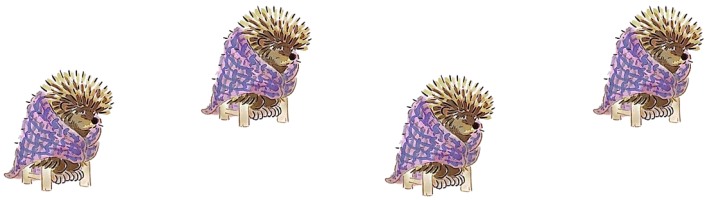	_ _ _ _ _ _
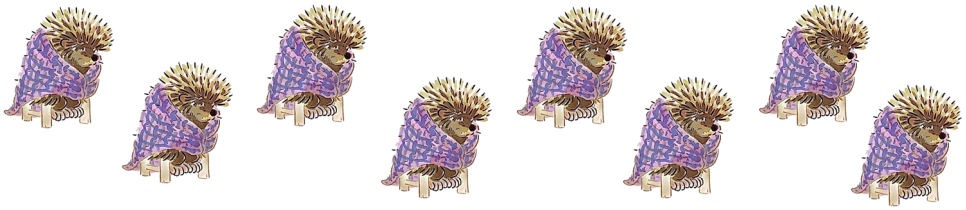	_ _ _ _ _ _
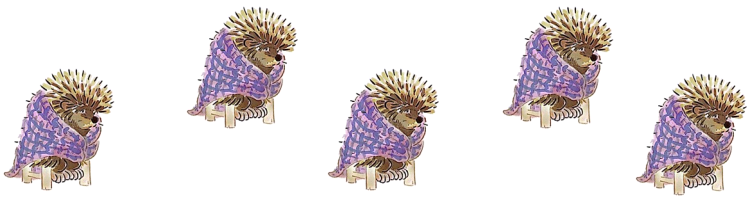	_ _ _ _ _ _
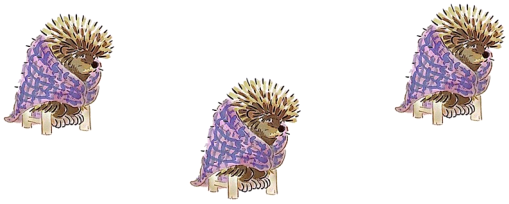	_ _ _ _ _ _
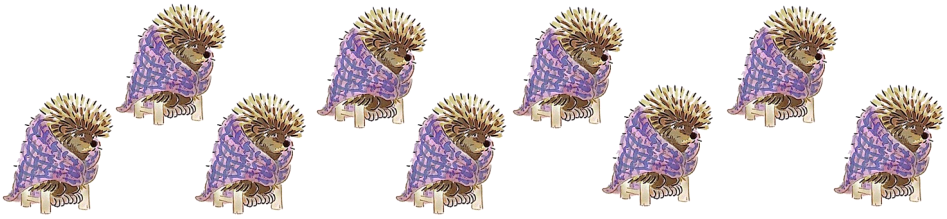	_ _ _ _ _ _
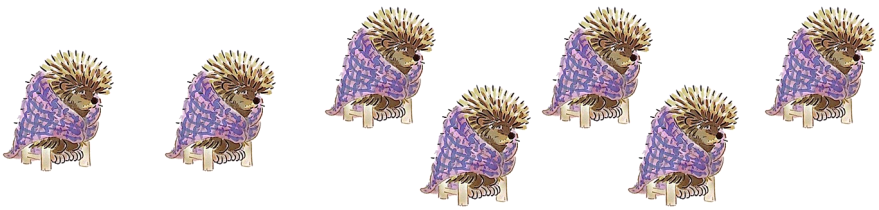	_ _ _ _ _ _

Maîtresse Lunicole